1 Encuentra tres regularidades entre los números de estas tarjetas:

345	642	741	148	345

.....

.....

.....

2

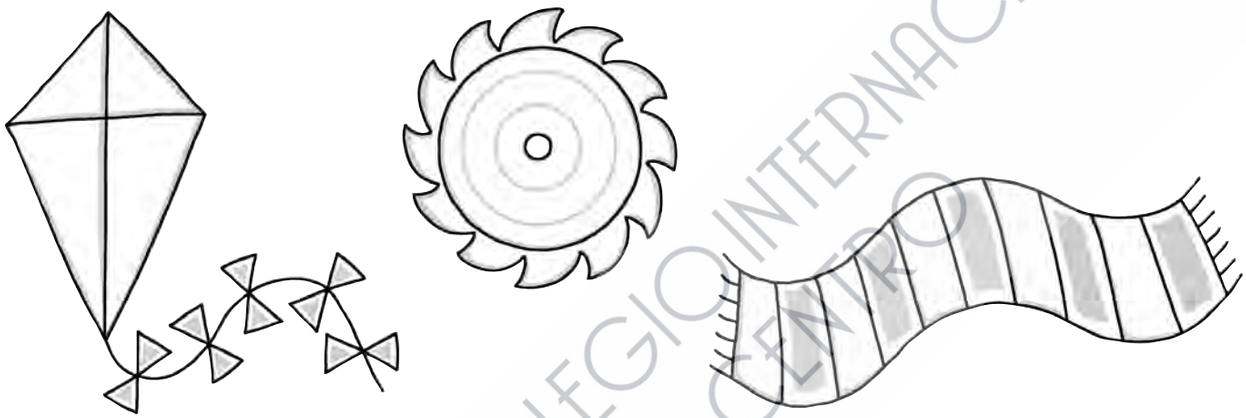

Escribe alguna regularidad de cada figura.

Cometa: .....

Disco de sierra: .....

Bufanda: .....

3

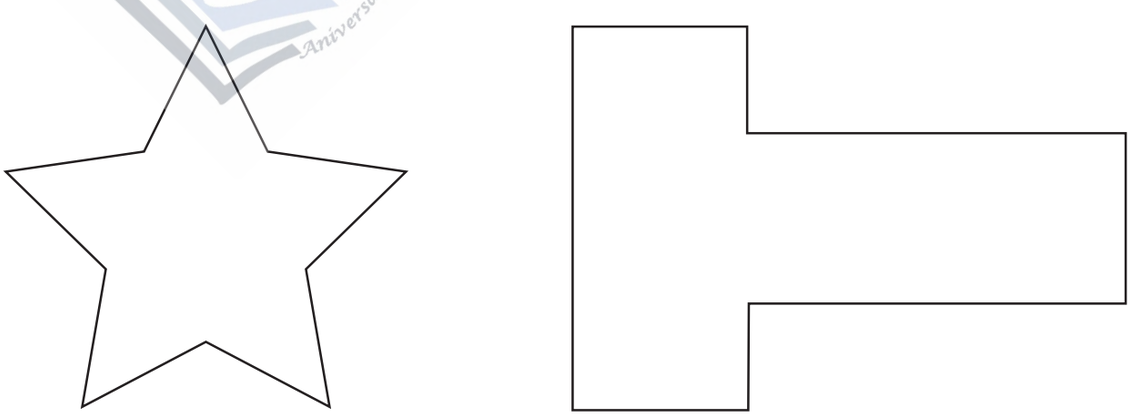

Pinta del mismo color los ángulos interiores que sean iguales en cada figura. Haz lo mismo con los lados.

COLEGIO INTERNACIONAL NUEVO CENTRO

© Grupo Anaya, S. A. Material fotocopiable autorizado.

4

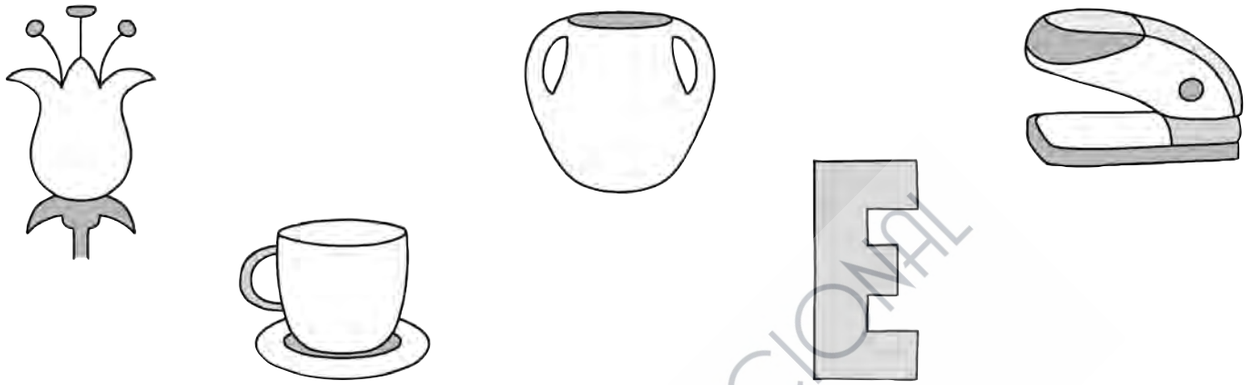

¿Cuáles de estas figuras tienen eje de simetría? Dibuja el eje, en las figuras que lo tengan.

Tienen eje de simetría: .....

.....

5

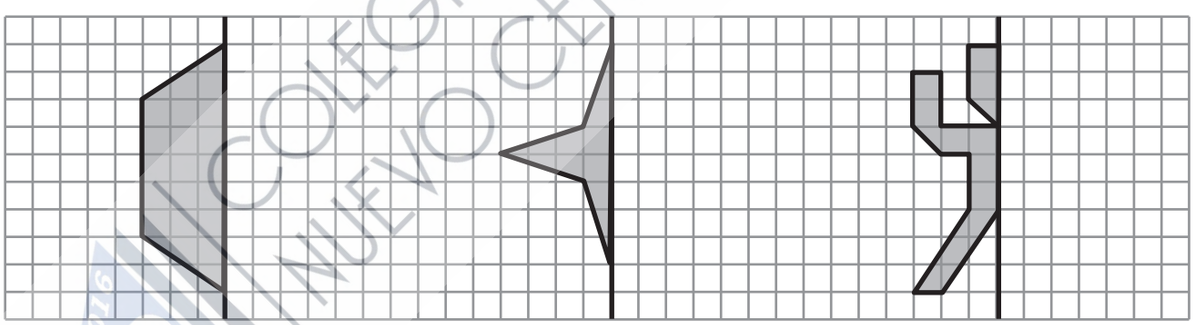

Completa la mitad que falta para que cada figura sea simétrica respecto de la línea negra.

6

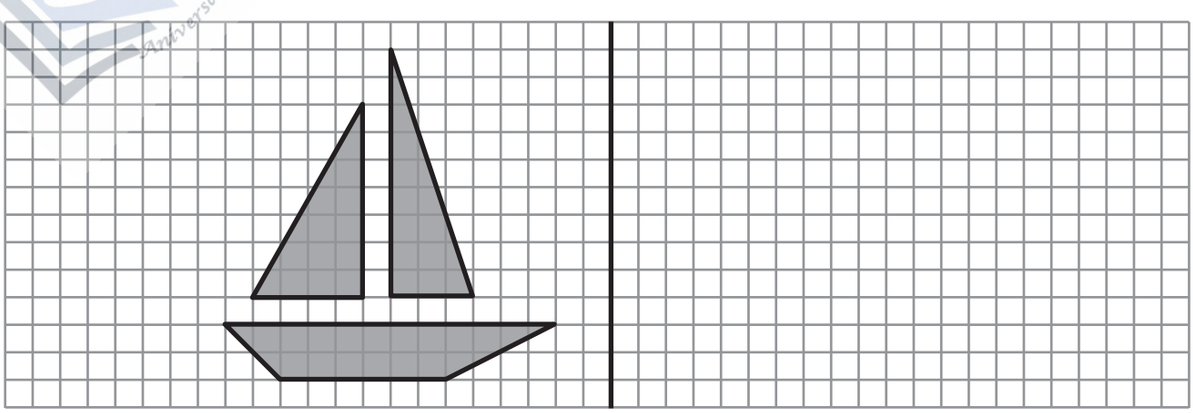

Dibuja la figura simétrica respecto de la línea negra.

COLEGIO INTERNACIONAL NUEVO CENTRO

© Grupo Anaya, S. A. Material fotocopiable autorizado.